10的认识

复习导入

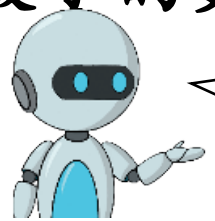

1　4　9　5　3　7　2　8　6

上面一共有（ 9）个数。

从左数第4个数是（ 5），从右数它排在第（ 6）

。

其中，最小的数是（ 1 ），最大的数是（ 9 ）。

还有比9大的数吗？

探究新知

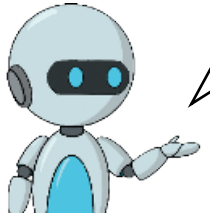

数一数：图中有几个人？

9名学生，
1位老师，

一共有10人。

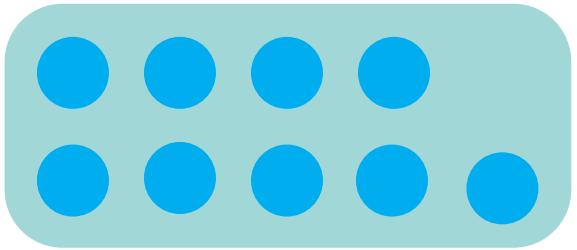

10

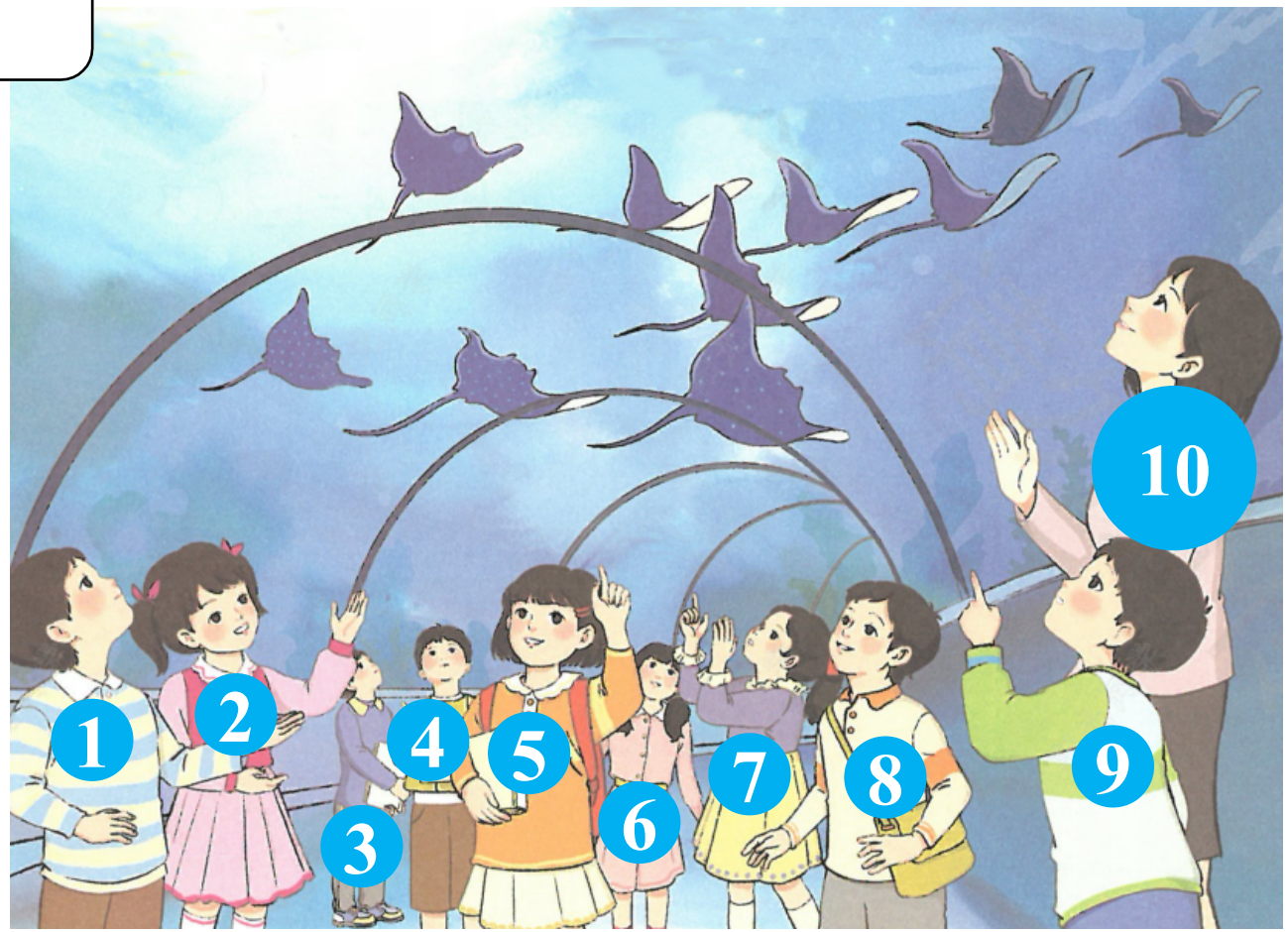

10条鱼。

10

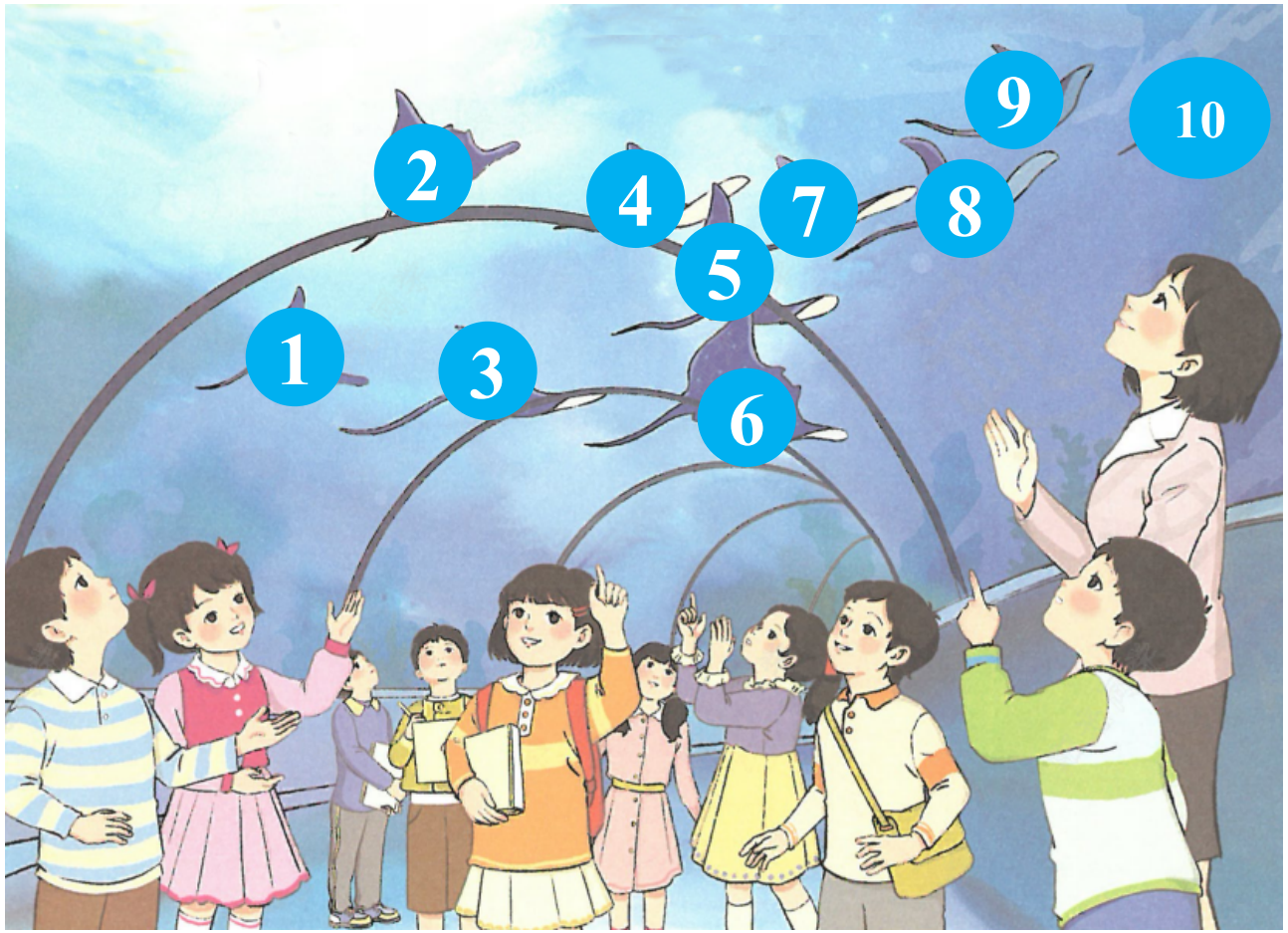

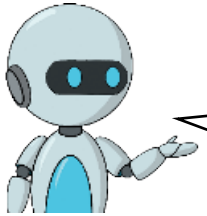

生活中哪些事物的数量可以用10来表示？

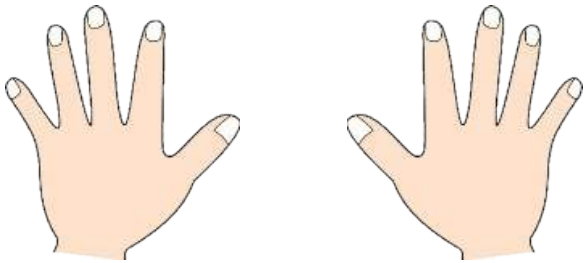

我有10根手指。

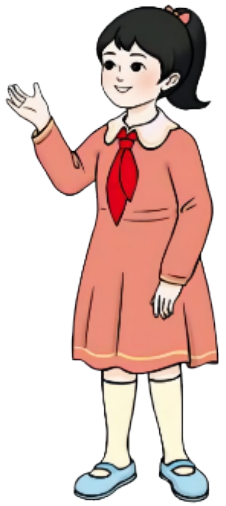

摆一摆，用你喜欢的学具表示10。

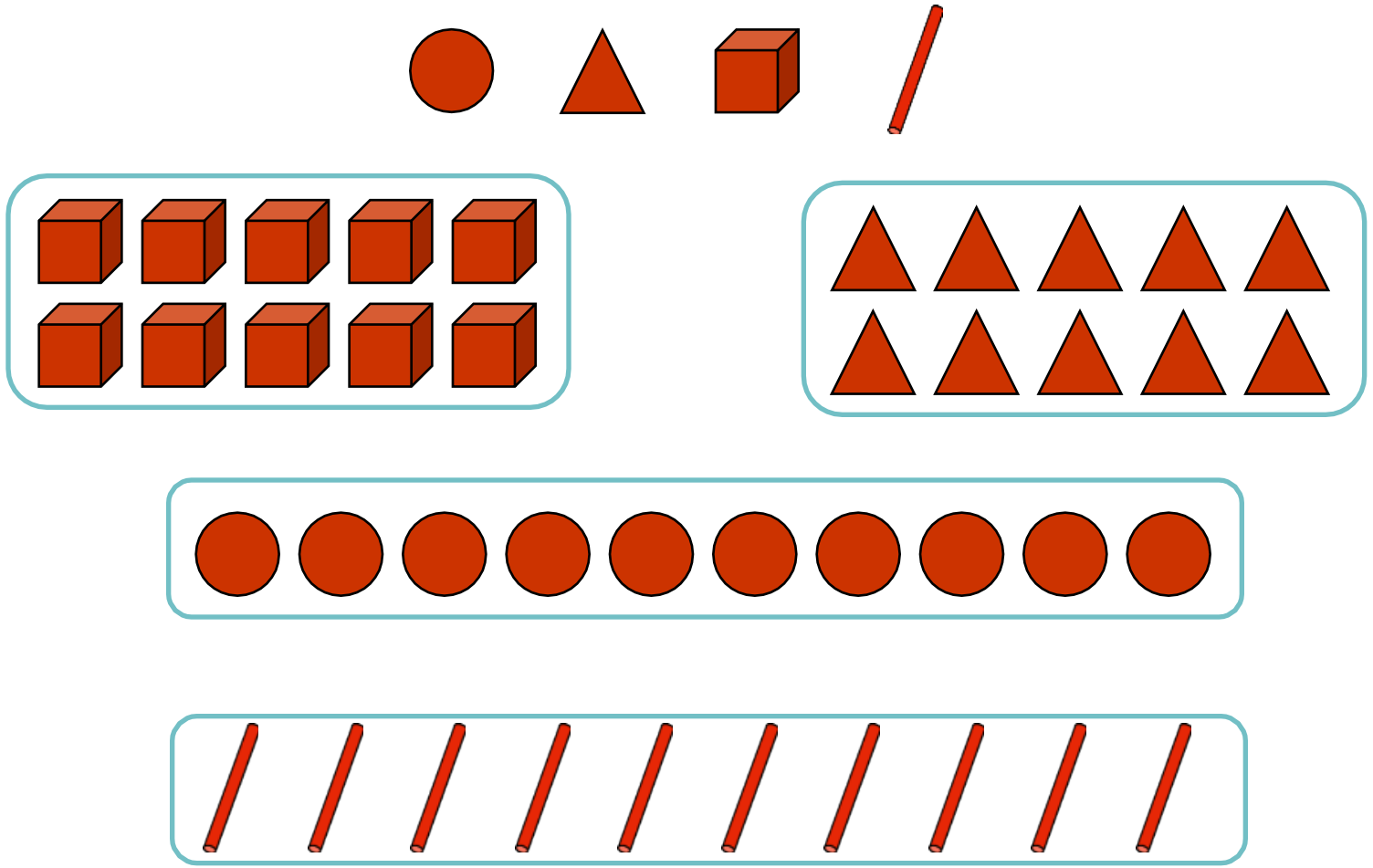

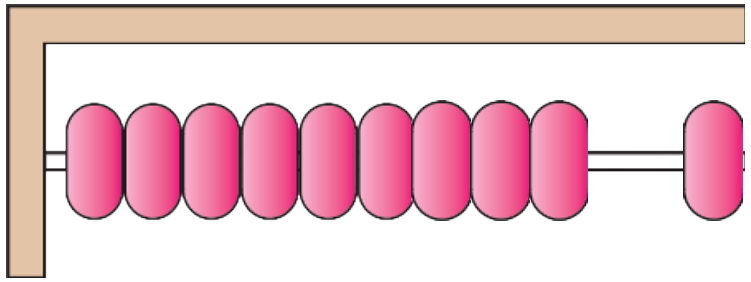

数一数，计数器上有几颗珠子？

有9颗珠子，添上1颗是（10）颗珠子。

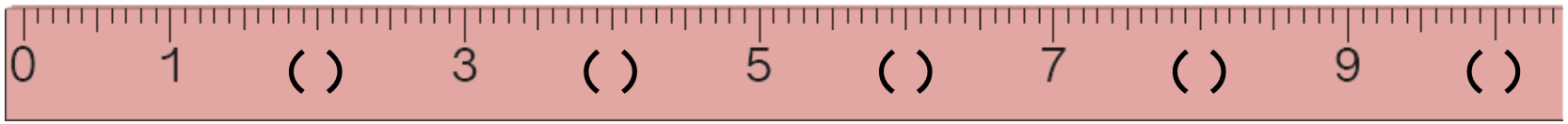

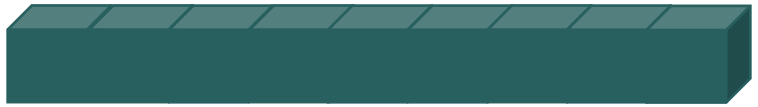

9比10少1　9 < 10

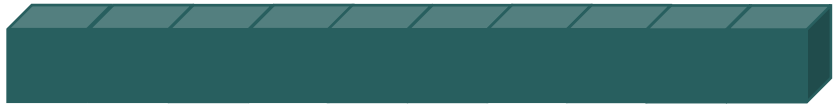

10比9多1　10 > 9

请你说一说该怎样比较？

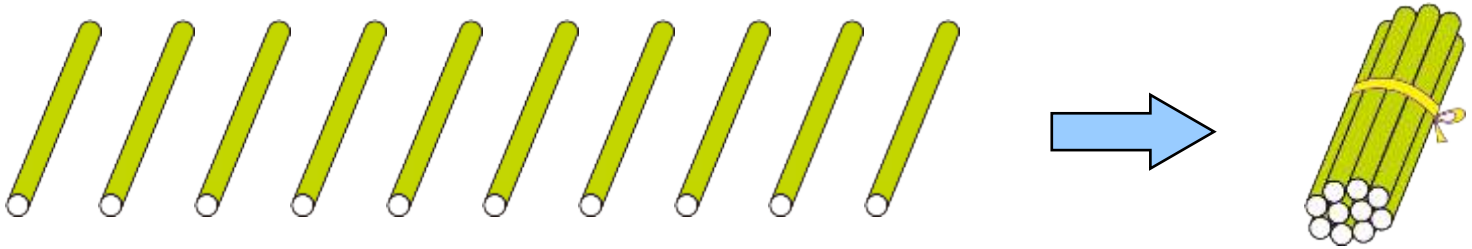

有9根小棒，添上1是（10）。

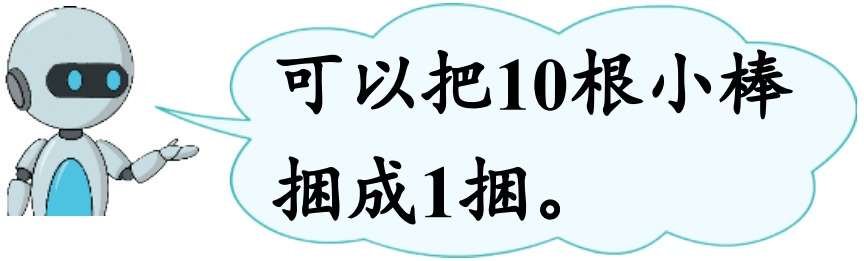

1捆小棒有10根。

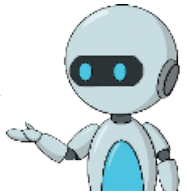

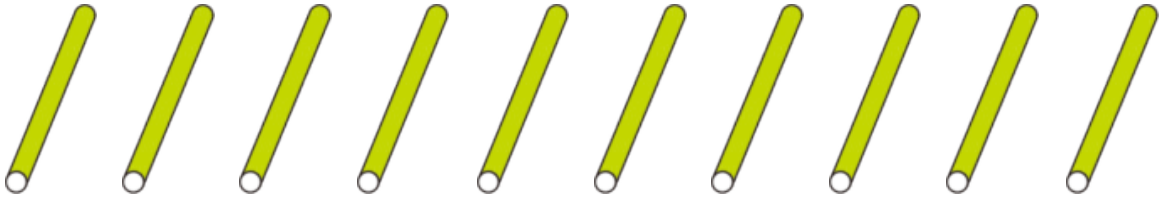

先用摆一摆，再填数。

说一说：你是怎样填的？

10		10		10		10		10	
9	1	8	2	7	3	6	4	5	5
1	9	2	8	3	7	4	6		

以上内容仅为本文档的试下载部分，为可阅读页数的一半内容。如要下载或阅读全文，请访问：
https://d.book118.com/067200105066006200