认识负数

浙江省慈溪市教研室　金奎

最齐全的幼儿园教学资源平台！www.52jiaoan.com

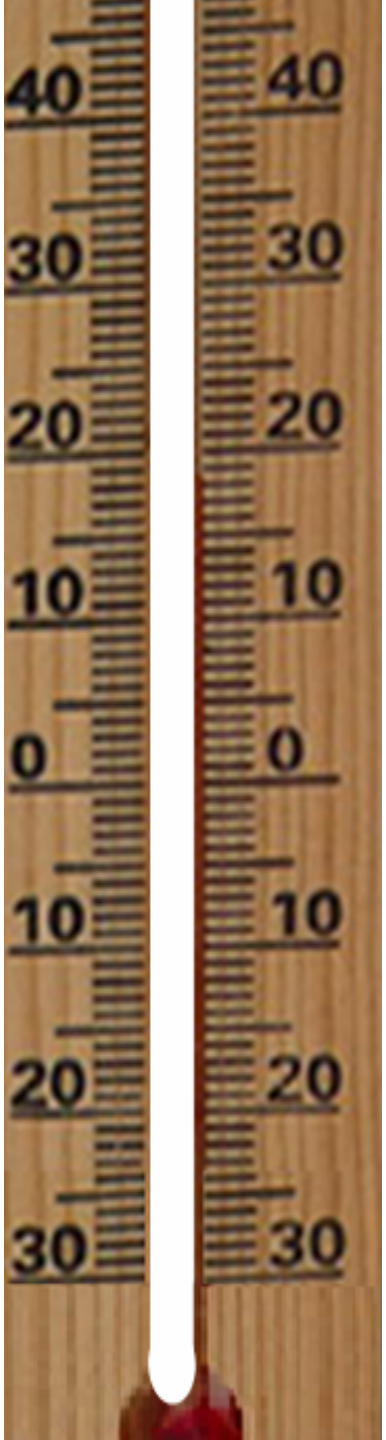
40
30
20
10
0
10
20
30
40
30
20
10
0
10
20
30

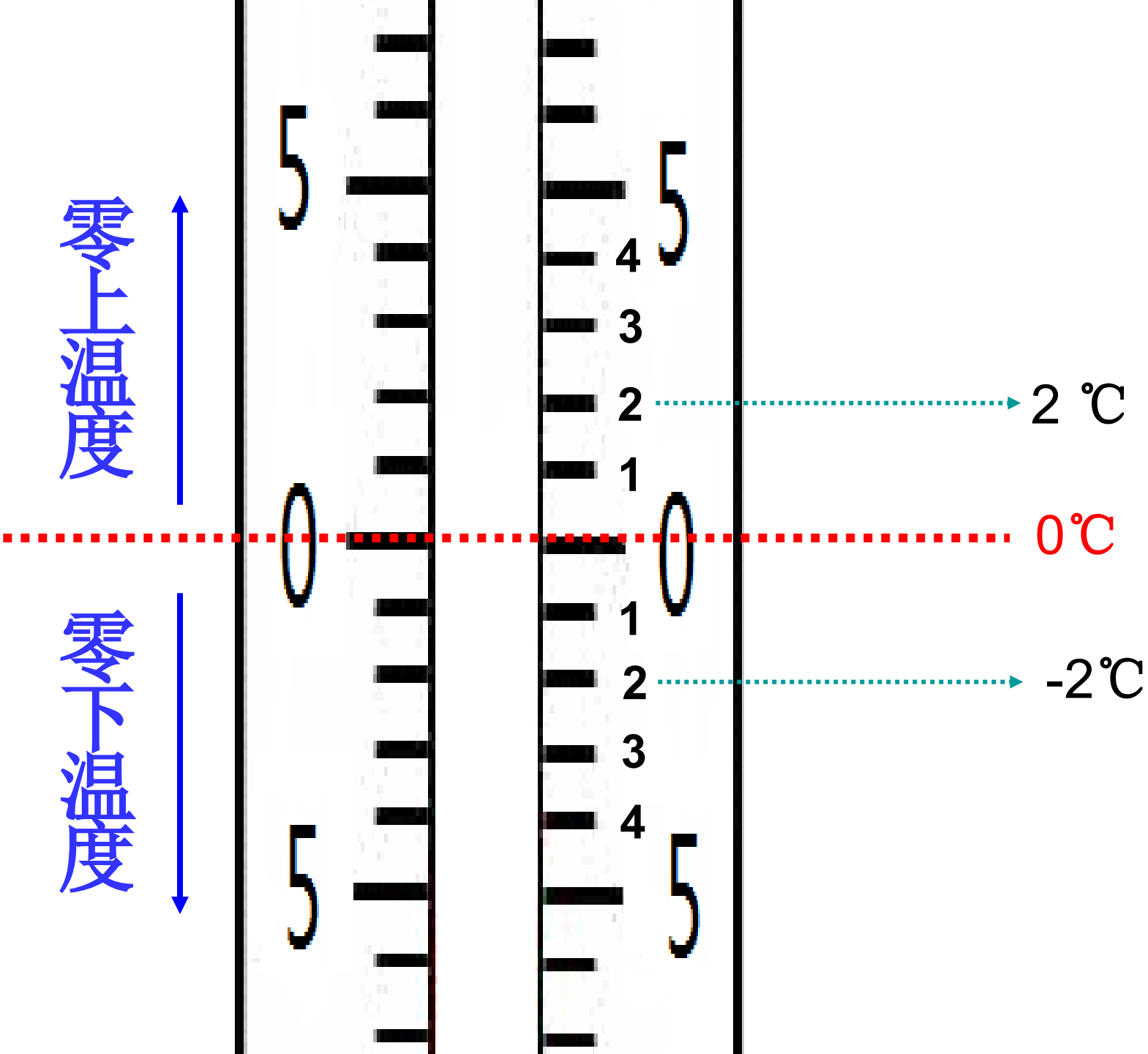
零上温度
零下温度
5
5
4
3
2
1
0
0
1
2
3
4
5
5
2 ℃
0℃
-2℃

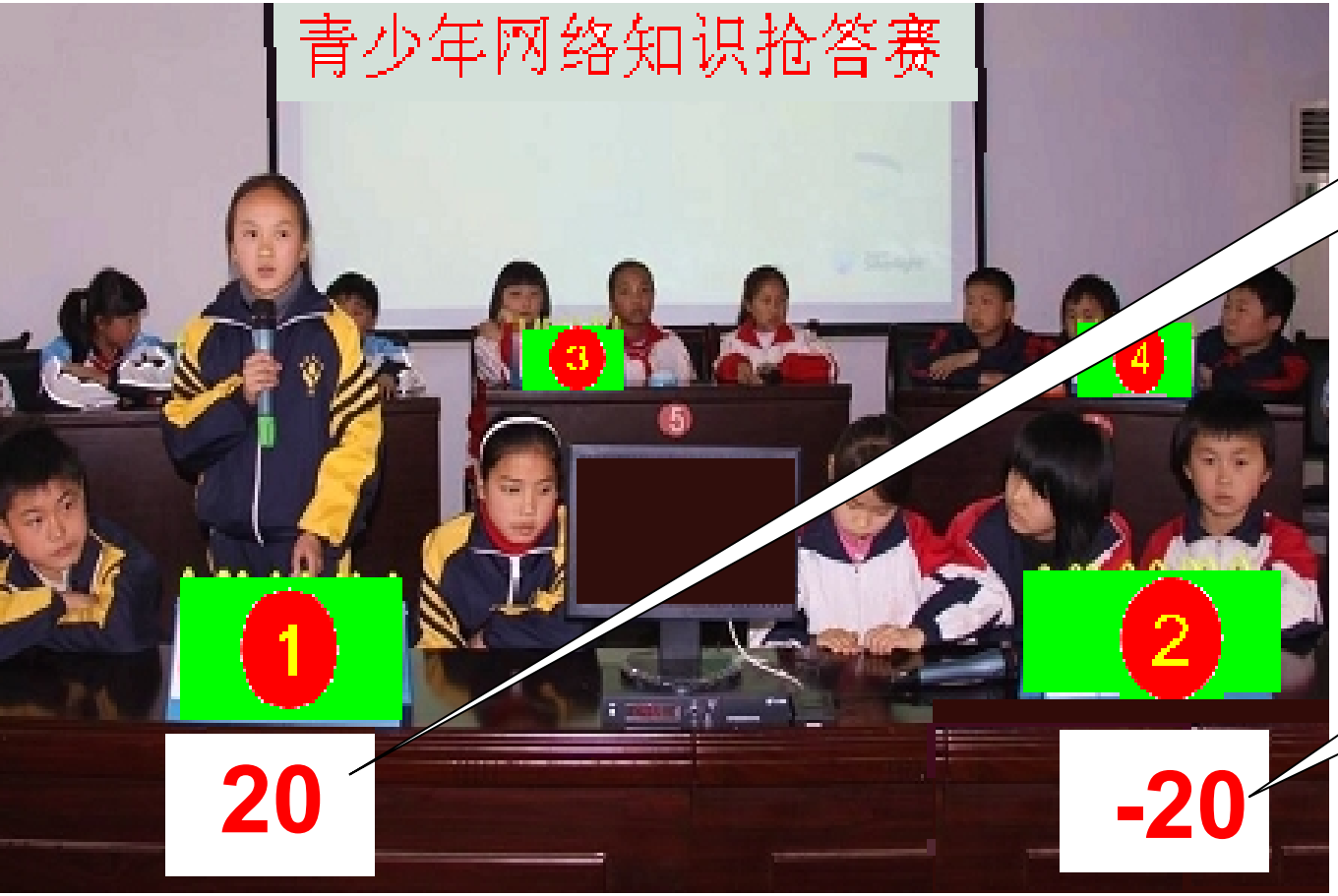

得到20分

扣去20分

支出（—）或存入（+）

WITHDRAWAL OR DEPOSIT

支出150元

存入150元

2000.00

-150.00

-1000.00

+150.00

填一填

（1）一个人体重增加1.2千克，记作+1.2千克，那么体重减轻0.5千 克，记作（ -0.5 ） 千克。

（2）向东走10米记作（ +10 ）米，那么向西走1 4米记作（ -14 ）米。

（3）

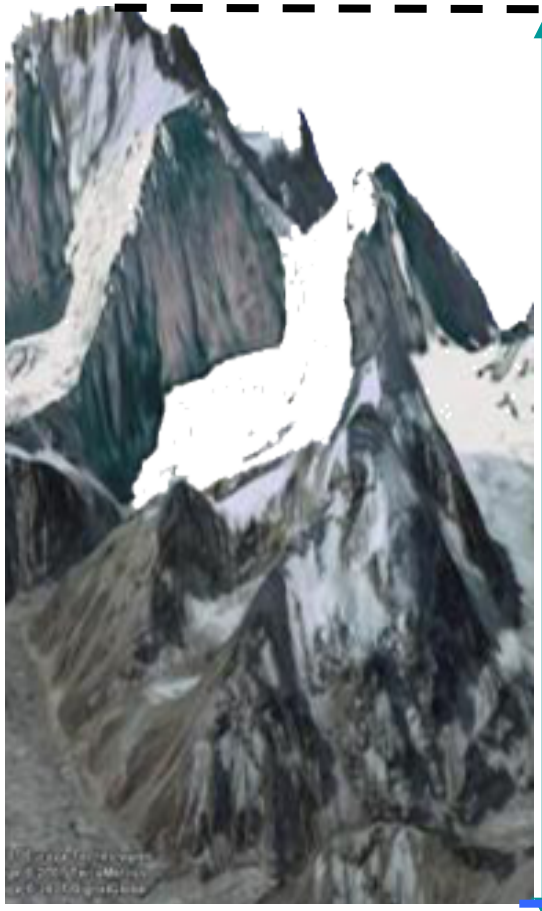

通常，我们规定海平面的海拔高度为0m。

珠穆朗玛峰海拔高度为（ 8844.43）m，

吐鲁番盆地的海拔高度为（ -155 ）m

8844.43m

海平面

0米

155m

珠穆朗玛峰

吐鲁番盆地

小华的身高可表示为-2厘米。

全国12周岁儿童身高的正常范围为140～160厘米。

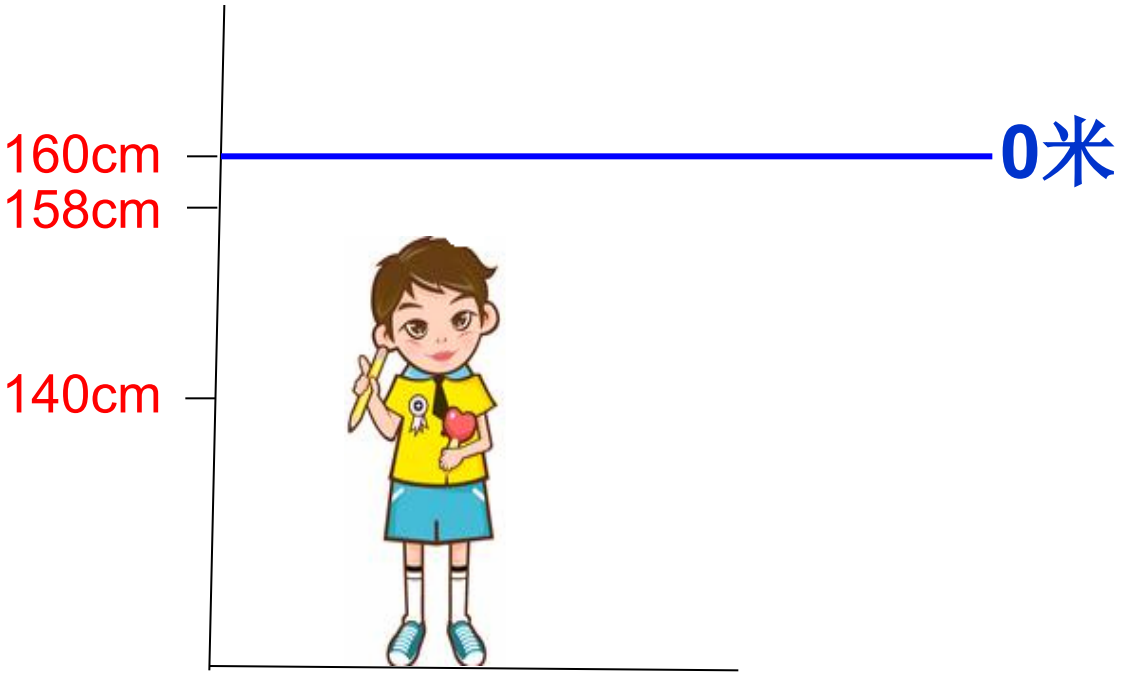

小华

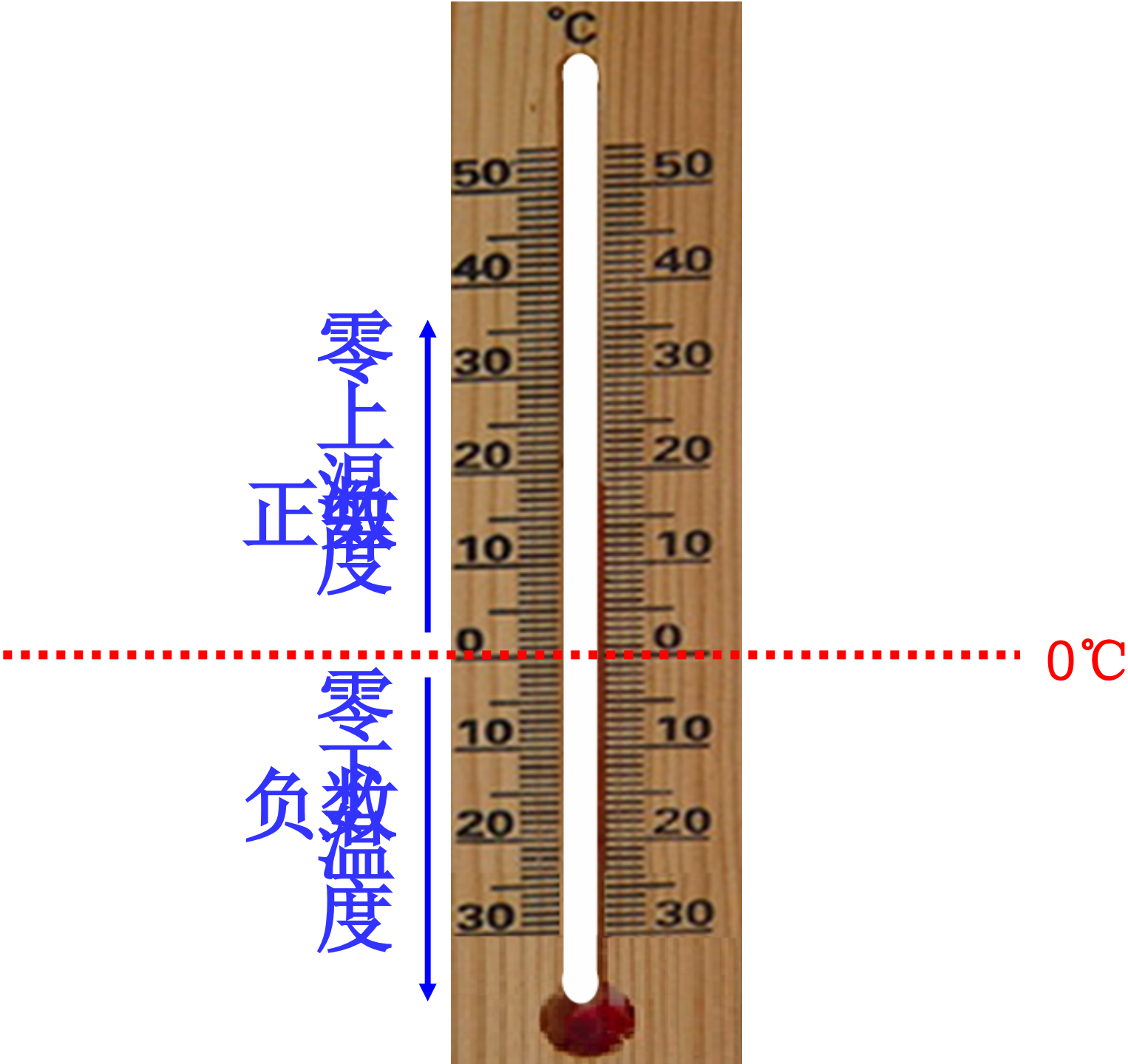
℃
50
40
30
20
10
0
10
20
30
零上温度
正数

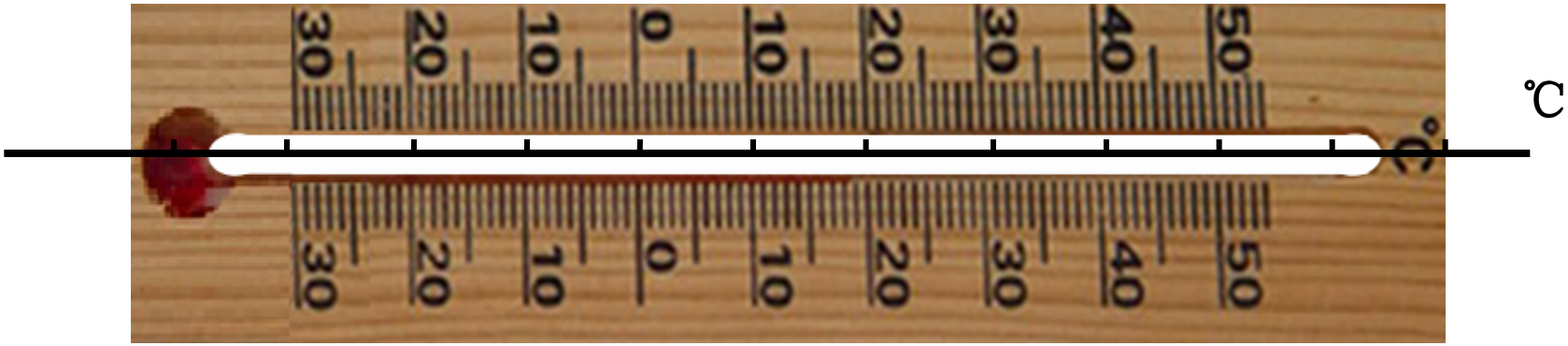

零下温度
负数
0℃

°C
50
40
30
20
10
0
10
20
30

+3 -3 +6 -4.5

以上内容仅为本文档的试下载部分，为可阅读页数的一半内容。如要下载或阅读全文，请访问：https://d.book118.com/975232221210011140